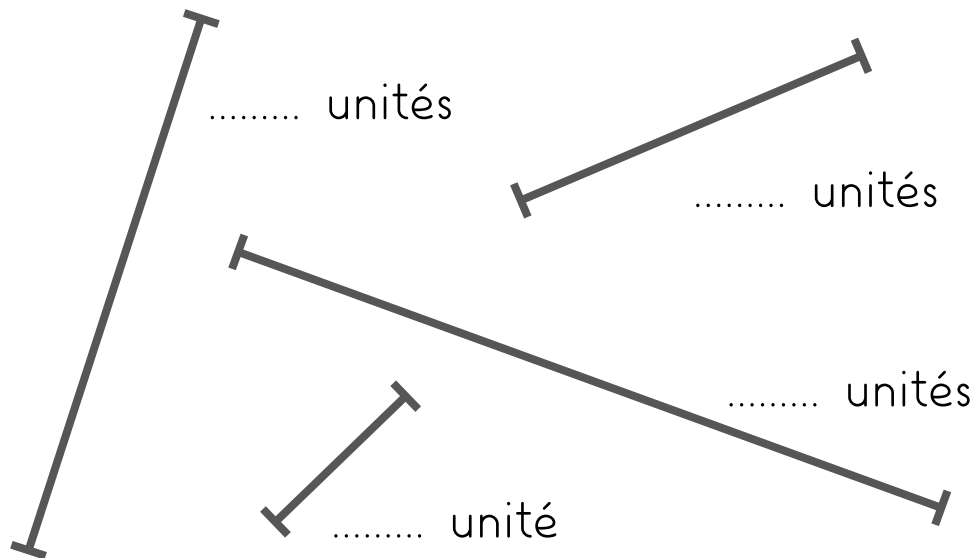



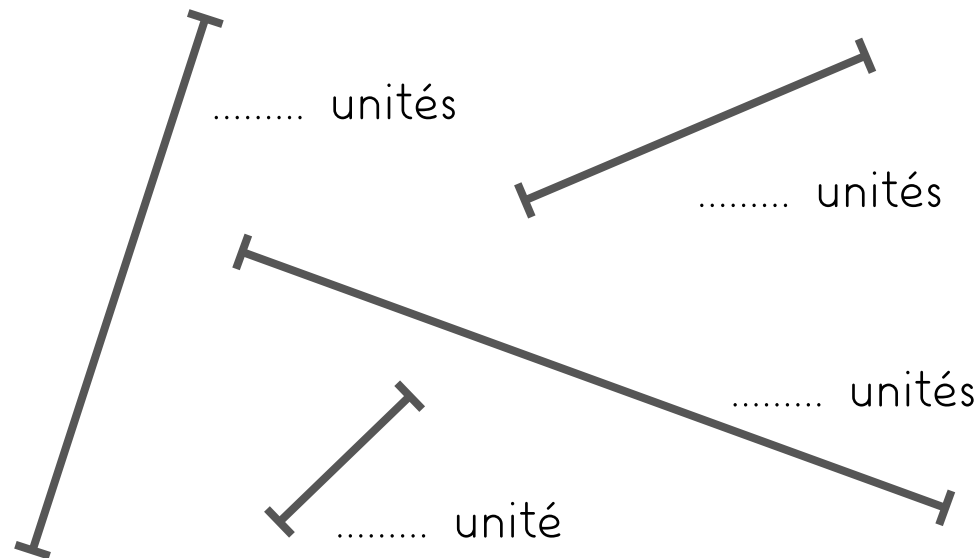
Mesure les segments en utilisant l'unité jaune.




Utilise l'unité jaune pour mesurer la longueur de chaque chemin. Entoure la fourmi qui va parcourir le chemin le plus long.



Mesure les segments en utilisant l'unité jaune.



Utilise l'unité jaune pour mesurer la longueur de chaque chemin. Entoure la fourmi qui va parcourir le chemin le plus long.



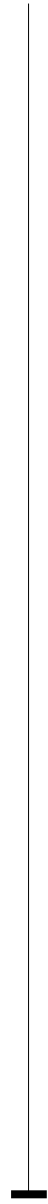
Utilise l'unité jaune. Sur chaque ligne, trace le segment demandé.



2 unités



3 unités



4 unités



entre 5 et 6 unités



5 unités



1 unité




Utilise l'unité jaune. Sur chaque ligne, trace le segment demandé.



2 unités



3 unités



4 unités



entre 5 et 6 unités



5 unités



1 unité